4 左の　はこを　ひらきました。正しい　ほうの　図の（　　）に　○を　書きましょう。

1つ10点(20点)

①

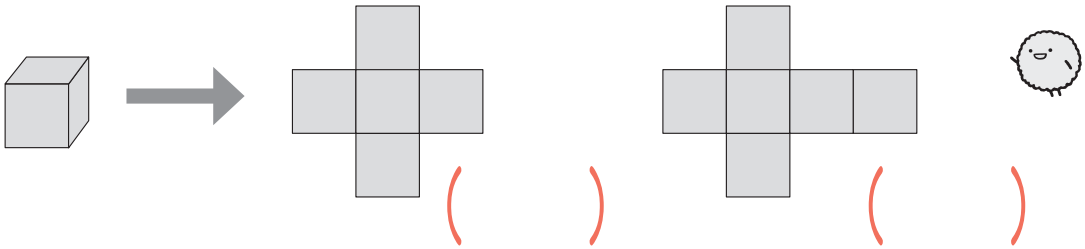

（　　）　（　　）

②

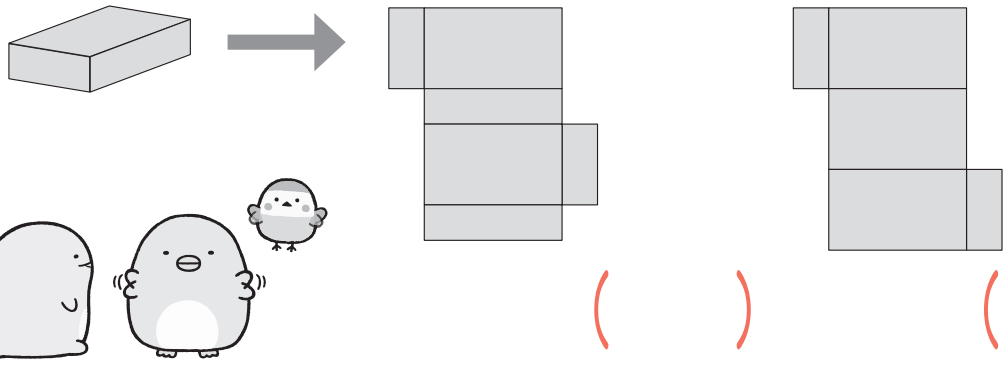

（　　）　（　　）

5 はこに　なった　とき　★と　むかい合う　面は　どれでしょうか。㋐、㋑、㋒、㋓、㋔から　えらび、□に　記ごうを　書きましょう。

1つ12点(48点)

①

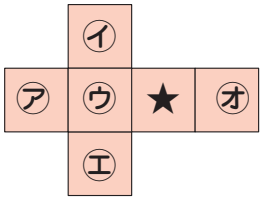

□

②

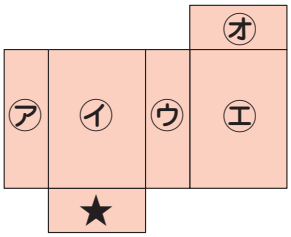

□

③

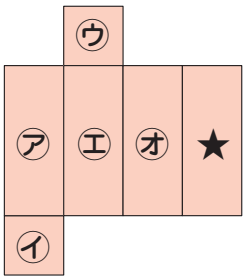

□

④

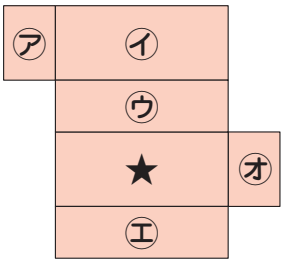

□